かけ算分解・２

図１～４のように，下の〇に書かれた２つの数をかけ算すると上の〇の数になるように，数を上から下に分けていきます。〇には１より大きい数を書くようにして，２や３のようにもう分けることができない数になるまで分けていきます。また，分けるときは，右の数が左の数と同じか，より大きくなるようにします。一番上の〇が２４のときは，図１～４の４通りの分け方があります。

図１

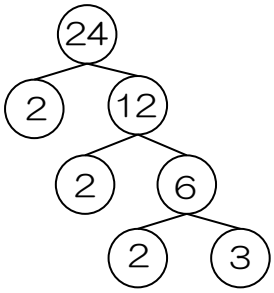

図２

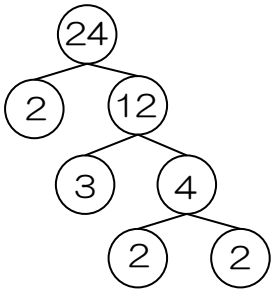

図３

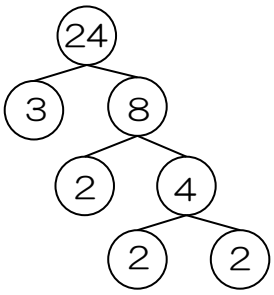

図４

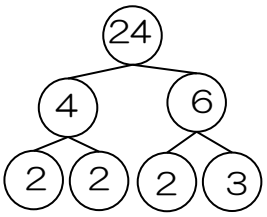

（１）一番上の〇が１２のとき，何通りの分け方がありますか。

（２）一番上の〇が４８のとき，何通りの分け方がありますか。

かけ算分解・２　（１）２通り　（２）９通り

（１）

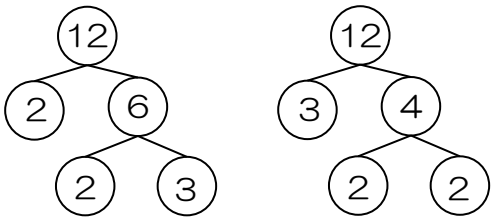

次の２通りです。

（２）

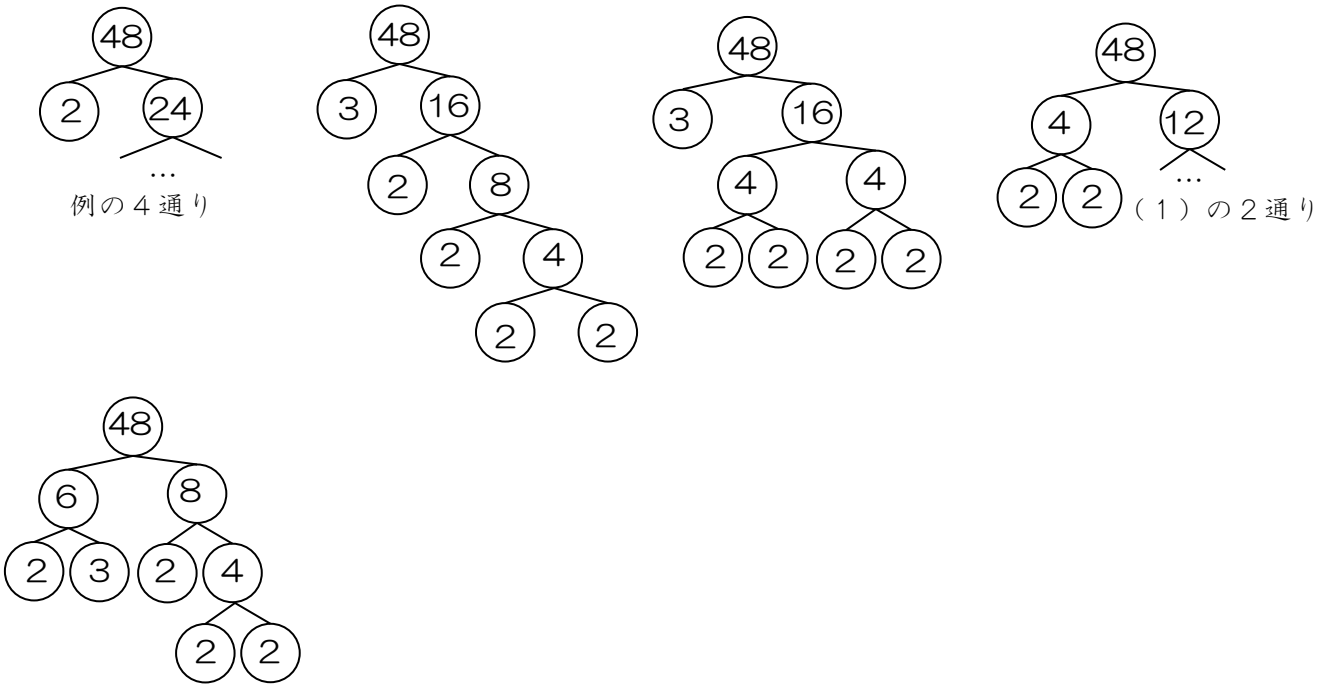

次の９通りです。